Curs 13

2016/2017

Dispozitive şi circuite de microunde pentru radiocomunicații

Disciplina 2015/2016

- 2C/1L, **DCMR (CDM)**
- **Minim 7 prezente (curs+laborator)**
- Curs - **sl. Radu Damian**
  - Marti 18-20, P2
  - E – 50% din nota
  - probleme + (2p prez. curs)
    - 3p=+0.5p
  - **toate materialele permise**
- Laborator – **sl. Radu Damian**
  - Joi 8-14 impar II.13
  - L – 25% din nota
  - P – 25% din nota

MOTTO

- “Universitatea nu e pentru mase locul de unde emana cunoasterea, ci un obstacol intre individ si diploma pe care i-a harazit-o destinul”
- “Universitatea fiind ceva care se interpune in mod imoral intre individ si dreptul lui natural de a fi diplomat, individul are obligatia morala sa triumfe asupra universitatii prin orice mijloace”
  - Sursa citat: Internet, user: ”un student batran si plesuv”

Examen

- subiecte individuale

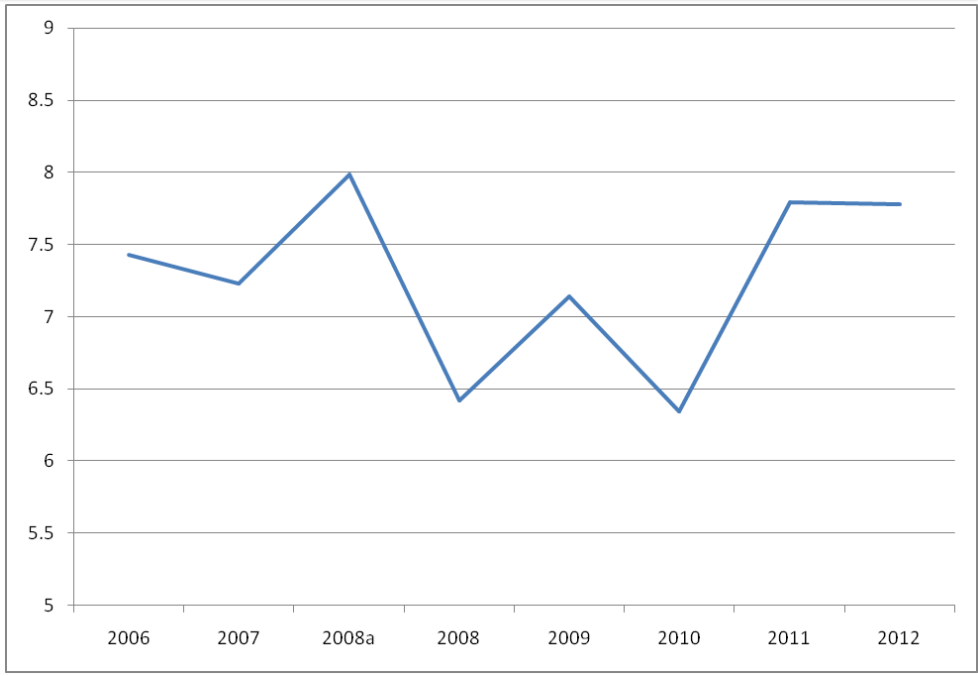

- Note
  - 2006: 7.43
  - 2007: 7.23
  - 2008: 7.98
  - 2008: 6.42
  - 2009: 7.14
  - 2010: 6.34
  - 2011: 7.79
  - 2012: 7.77

- La prima aplicare (neanuntata)
  - 50% din studenti au parasit examenul in primele 10 minute
  - 50% din cei ramasi nu au promovat
  - promovabilitate totala 25%, rata contestatiilor: 0%
- Urmatoarele examinari (anuntate)
  - rata contestatiilor: 0%

Examen

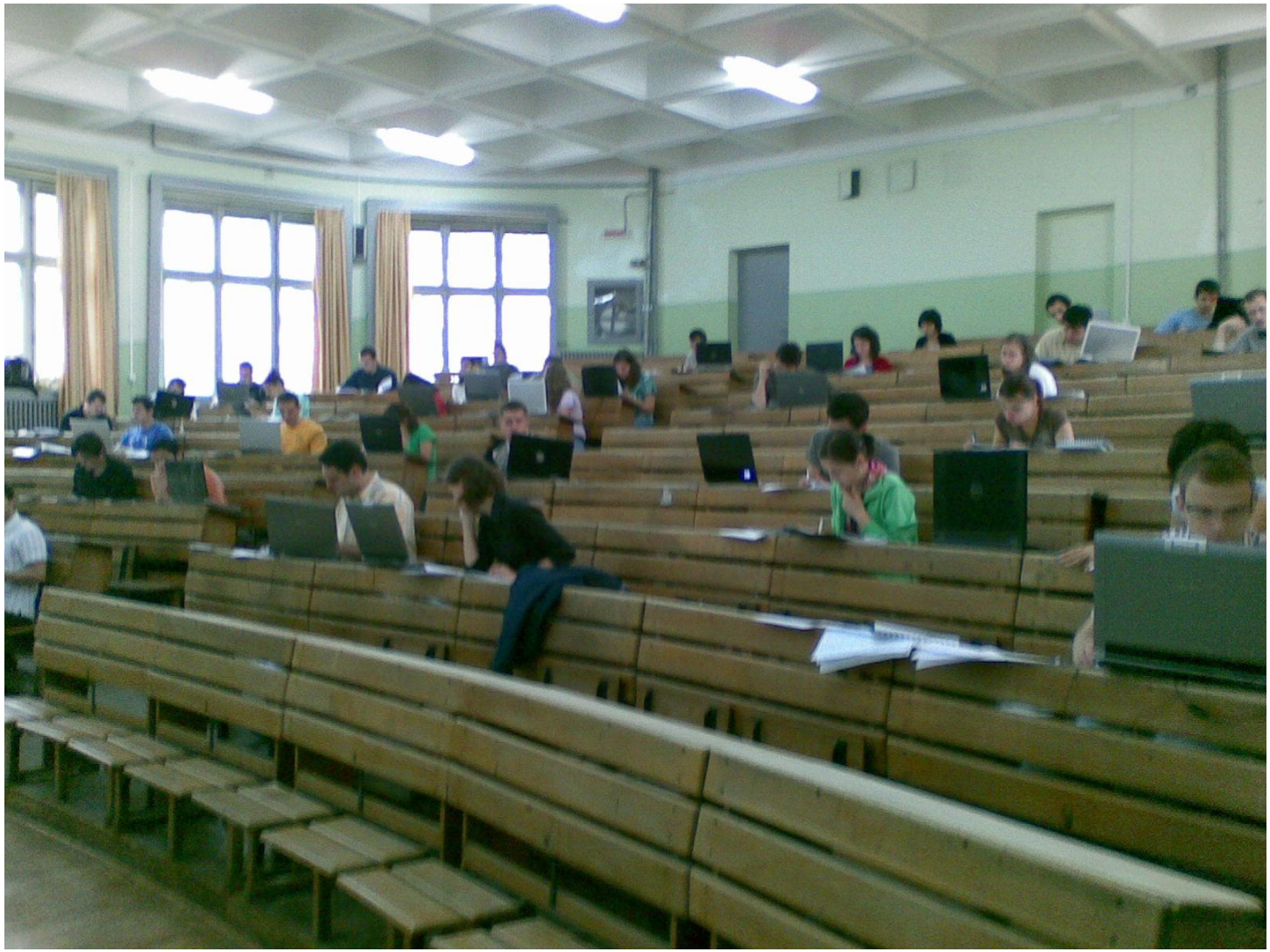

Note

- 2015/2016

Start **Didactic** Master Colectiv Cercetare Studenti Admin

Microunde Comunicatii Optice Optoelectronica Internet Practica Retele

Dispozitive si circuite de microunde pentru radiocomunicatii

Disciplina: DCMR (2015-2016)

Coordonator Disciplina: sl. dr. Radu-Florin Damian
Cod: DOS415T
Tip Disciplina: DOS; Disciplina Optionala, Disciplina de Specialitate
Credite: 4
An de Studiu: 4, **Sem.** 7

Activitati

Curs: Cadru Didactic: sl. dr. Radu-Florin Damian, 2 Ore/Saptamana, Sectie Specializare, Orar:
Laborator: Cadru Didactic: sl. dr. Radu-Florin Damian, 1 Ore/Saptamana, Semigrupa, Orar:

Evaluare

Tip: **Examen**

A: 60%, (Examen/Colocviu)
B: 25%, (Activitate Seminar/Laborator/Proiect)
D: 15%, (Teme de casa/Lucrari de specialitate)

Note

Rezultate totale

Prezenta

Curs
Laborator

Liste

Studenti care nu pot intra in examen
Bonus-uri acumulate

Materiale

Statistici

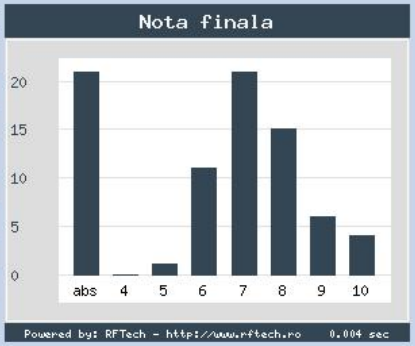

Nota.	Numar
abs	21
4	0
5	1
6	11
7	21
8	15
9	6
10	4
TOTAL	79

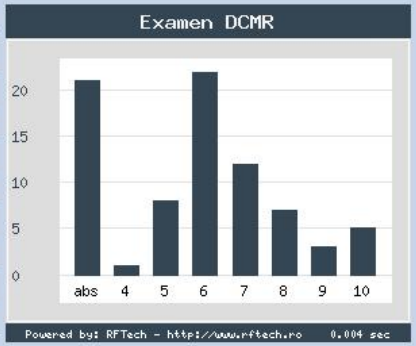

Exam.	Numar
abs	21
4	1
5	8
6	22
7	12
8	7
9	3
10	5
TOTAL	79

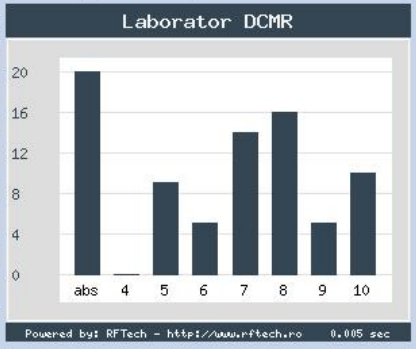

Labo.	Numar
abs	20
4	0
5	9
6	5
7	14
8	16
9	5
10	10
TOTAL	79

Teme de casa DCMR

Note

- 2015/2016

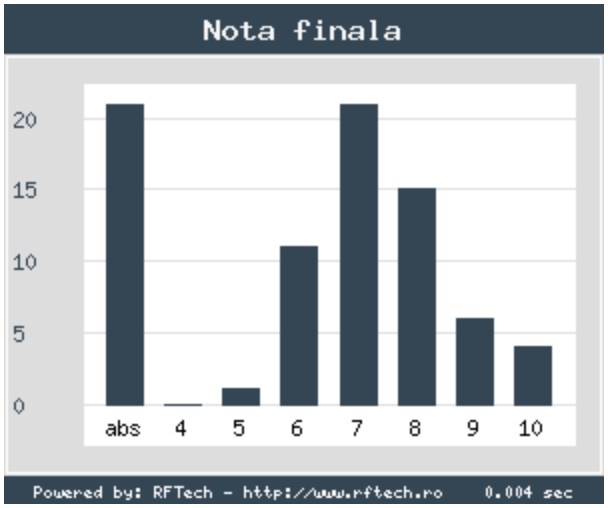

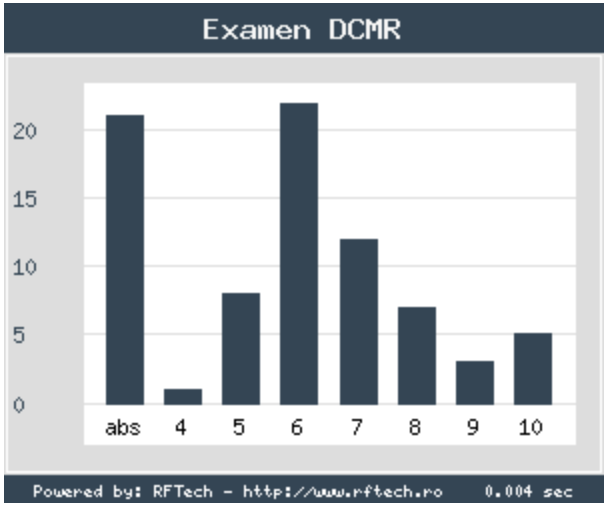

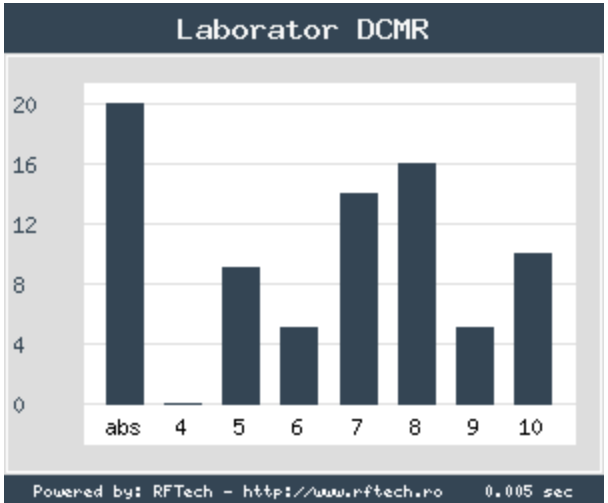

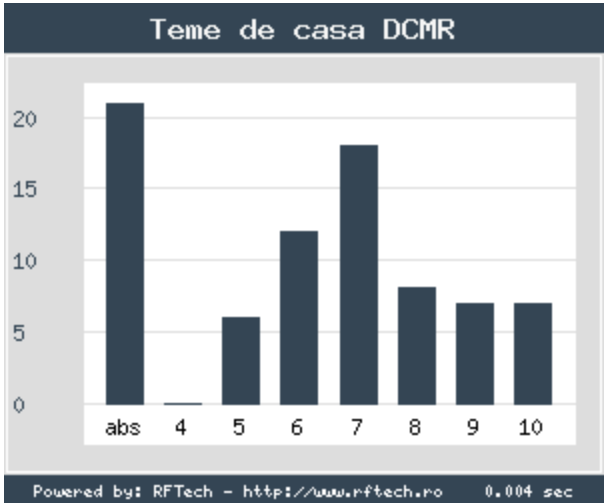

Problema 1

- Dacă impedanța este 50.2Ω + j·46.2Ω, calculați admitanța normalizată. **(1p)**
- Dacă impedanța este 63.1Ω + j·51.7Ω, calculați admitanța normalizată. **(1p)**
- Dacă impedanța este 66.6Ω – j·67.2Ω, calculați admitanța normalizată. **(1p)**
- Dacă impedanța este 42.5Ω + j·45.3Ω, calculați admitanța normalizată. **(1p)**

Examen 2015/2016

- 6 probleme
  - P1 – 1p
  - P2 – 2p
  - P3 – 2p
  - P4 – 2p
  - P5a – 4p
  - P5b – 4.5p
- Total: 15.5p
- Maxim: 7.6p
- Minim: 0.0÷0.5p

Reprezentare logaritmică

$dB = 10 \cdot \log_{10} (P_2 / P_1)$

0 dB	= 1
+ 0.1 dB	= 1.023 (+2.3%)
+ 3 dB	= 2
+ 5 dB	= 3
+ 10 dB	= 10
-3 dB	= 0.5
-10 dB	= 0.1
-20 dB	= 0.01
-30 dB	= 0.001

$dBm = 10 \cdot \log_{10} (P / 1\ mW)$

0 dBm	= 1 mW
3 dBm	= 2 mW
5 dBm	= 3 mW
10 dBm	= 10 mW
20 dBm	= 100 mW
-3 dBm	= 0.5 mW
-10 dBm	= 100 μW
-30 dBm	= 1 μW
-60 dBm	= 1 nW

[dBm] + [dB] = [dBm]

[dBm/Hz] + [dB] = [dBm/Hz]

[x] + [dB] = [x]

Problema 1

- Dacă admitanța normalizată este 0.705 – j·0.965, calculați impedanța. (1p)
  - **Notă**. Exceptând situațiile în care în problemă este **specificat altfel**, impedanța de referință se consideră **50Ω**.

$$Y = \frac{1}{Z} \qquad Y_0 = \frac{1}{Z_0} = \frac{1}{50\Omega} = 0.02S$$

$$z = \frac{Z}{Z_0} \qquad y = \frac{Y}{Y_0} = \frac{Z_0}{Z}$$

$$Z = \frac{Z_0}{y} = \frac{50\Omega}{0.705 - j \cdot 0.965} = 24.68\Omega + j \cdot 33.78\Omega$$

Problema 1 (seminar)

- Dacă admitanța normalizată este 0.930 + j·0.745, calculați impedanța. **(1p)**

Problema 2

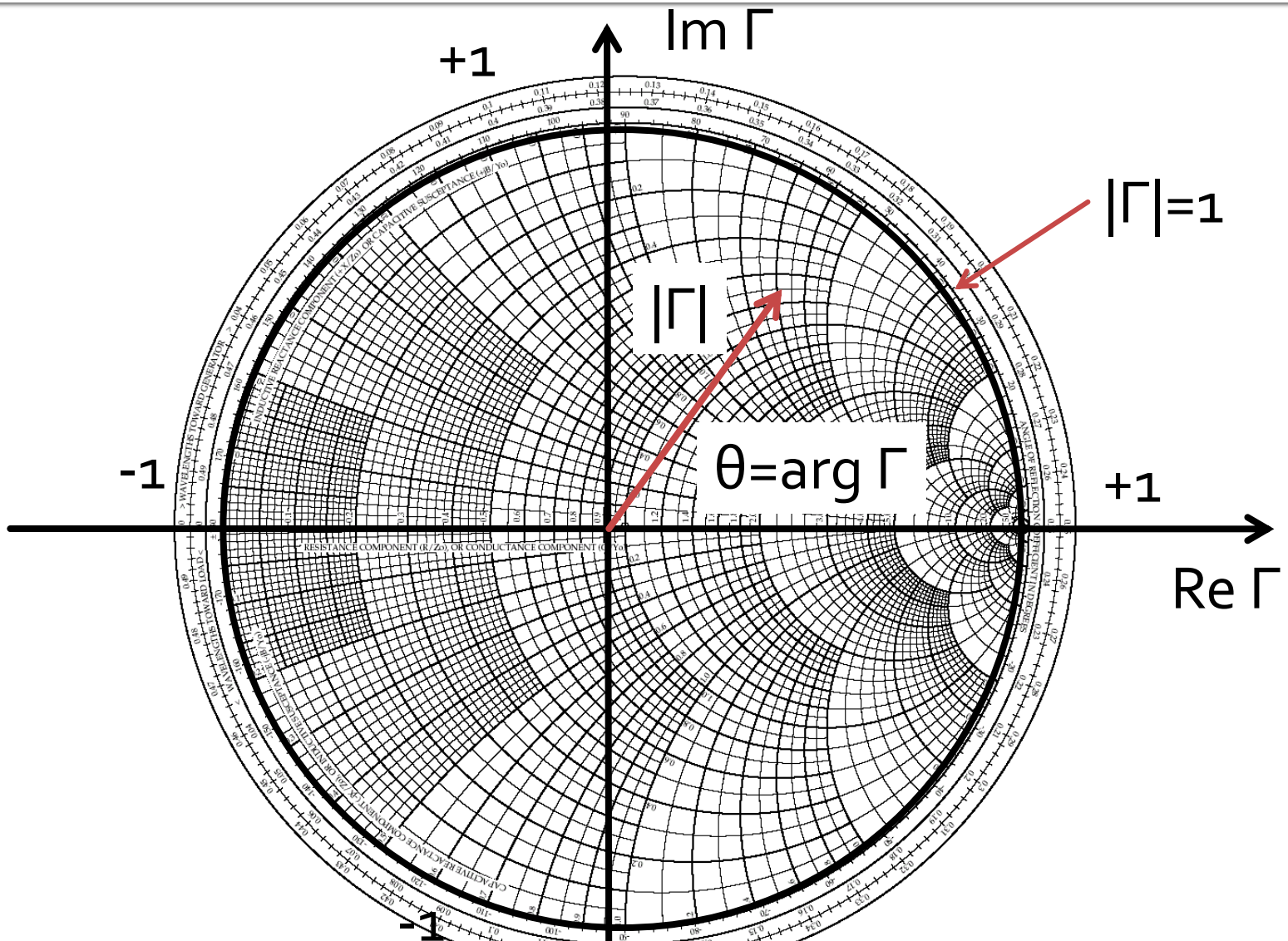

Diagrama Smith

- Schițați o diagrama Smith (numai cercul exterior şi axele) şi reprezentați punctul corespunzător pentru o **impedanță de referință de 75Ω** şi:
  - o impedanță normalizată de 0.870 – j·0.975 **(1p)**
  - o rezistență de 63 Ω în serie cu o bobină de 0.84nH, la frecvența de 7.4 GHz **(1p)**

Problema 2

- Schițați o diagrama Smith (numai cercul exterior şi axele) şi reprezentați punctul corespunzător pentru o **impedanță de referință de 75Ω** şi:

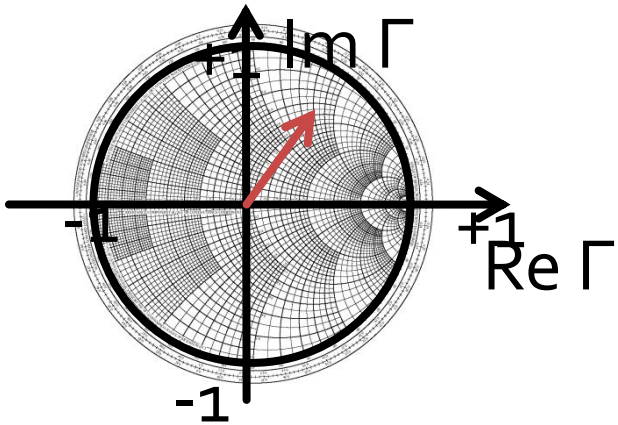

  - o impedanță normalizată de 0.870 – j·0.975 **(1p)**

Γ=?

Problema 2

- Schițați o diagrama Smith (numai cercul exterior şi axele) şi reprezentați punctul corespunzător pentru o **impedanță de referință de 75Ω** şi:
  - o impedanță normalizată de 0.870 – j·0.975 **(1p)**

$$\Gamma = \frac{Z - Z_0}{Z + Z_0} = \frac{z-1}{z+1} = \mathrm{Re}\,\Gamma + j \cdot \mathrm{Im}\,\Gamma = |\Gamma| \cdot e^{j \cdot \arg(\Gamma)}$$

$$\Gamma = \frac{z-1}{z+1} = \frac{0.870 - j \cdot 0.975 - 1}{0.870 - j \cdot 0.975 + 1} = 0.159 - j \cdot 0.438$$

Reprezentare polara

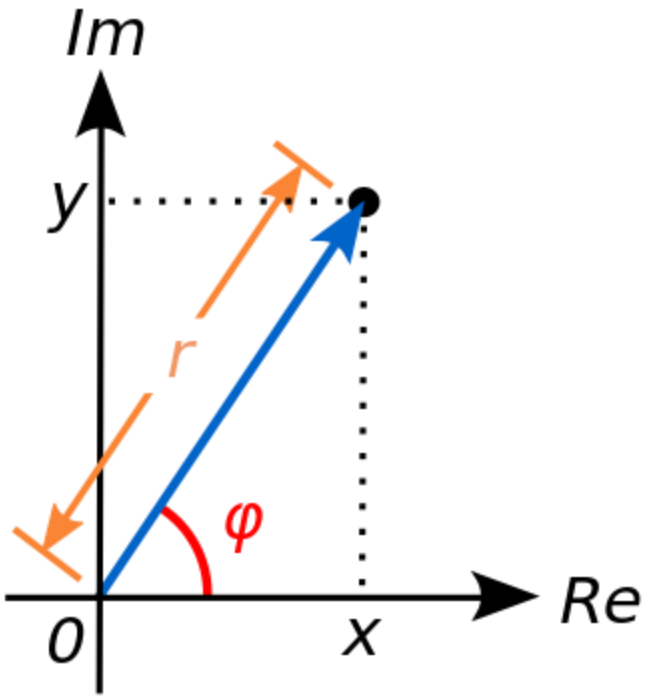

- Reprezentare polara

$$|z| = \sqrt{a^2 + b^2}$$

$$|z| = z \cdot z^*$$

$$\varphi = \arg(z) = \begin{cases} \arctan\left(\dfrac{b}{a}\right), & a > 0 \\ \arctan\left(\dfrac{b}{a}\right) + \pi, & a < 0, b \geq 0 \\ \arctan\left(\dfrac{b}{a}\right) - \pi, & a < 0, b < 0 \\ \dfrac{\pi}{2}, -\dfrac{\pi}{2}, nedefinit & a = 0 \end{cases}$$

Problema 2

$$\Gamma = 0.159 - j \cdot 0.438$$

$$|\Gamma| = \sqrt{0.159^2 + 0.438^2} = 0.466$$

$$\arg(\Gamma) = \arctan\left(\frac{-0.438}{0.159}\right) = -1.223\ rad = -70.05°$$

Problema 2

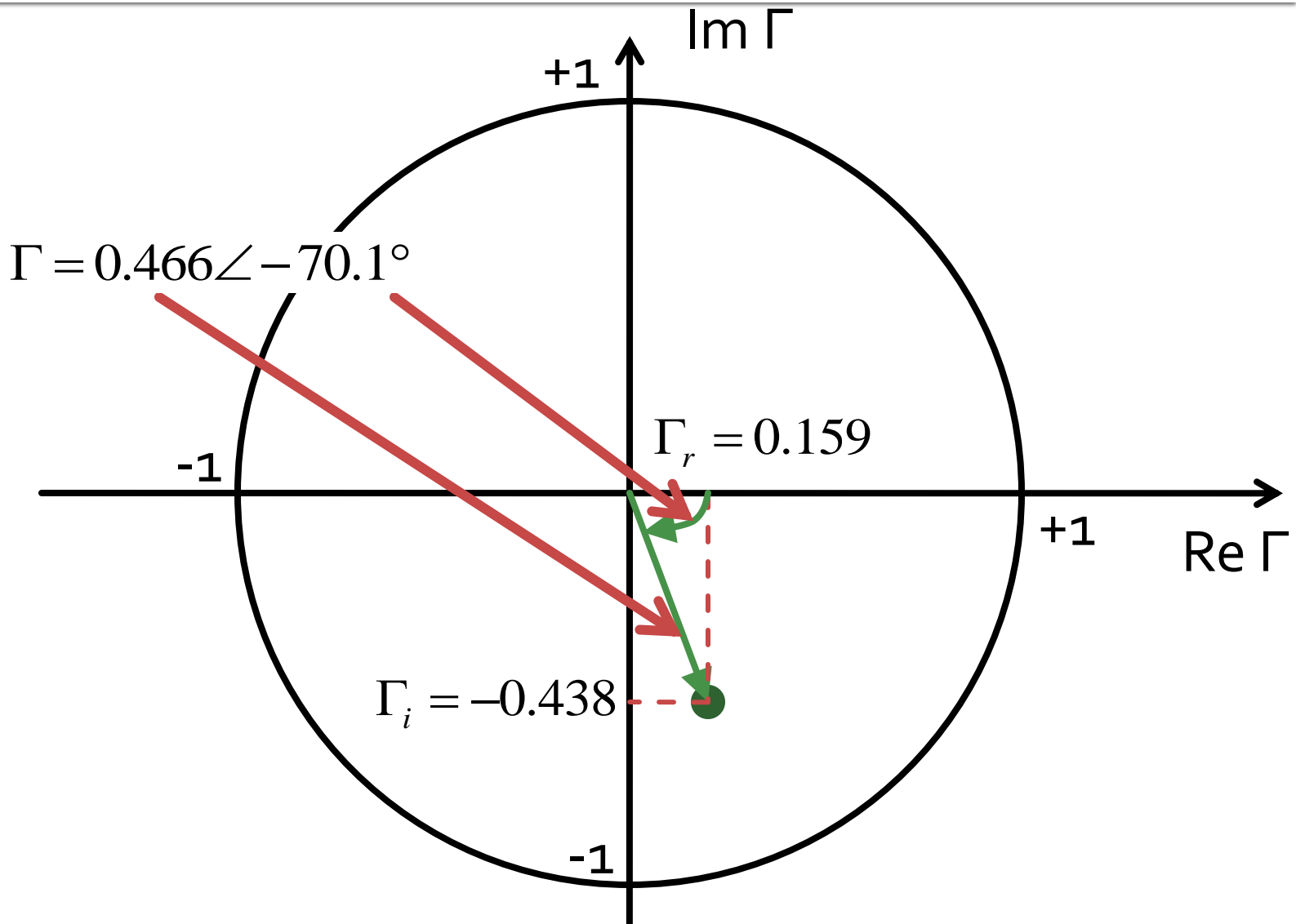

Problema 2

- Schițați o diagrama Smith (numai cercul exterior şi axele) şi reprezentați punctul corespunzător pentru o **impedanță de referință de 75Ω** şi:

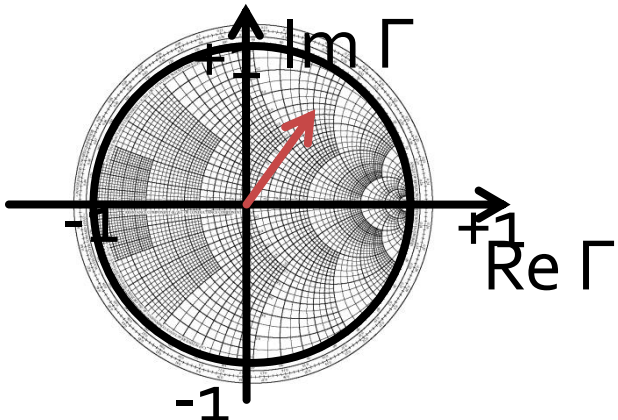

  - o rezistență de 63 Ω în serie cu o bobină de 0.84nH, la frecvența de 7.4 GHz **(1p)**

Γ=?

Problema 2

- Schițați o diagrama Smith (numai cercul exterior şi axele) şi reprezentați punctul corespunzător pentru o **impedanță de referință de 75Ω** şi:
  - o rezistență de 63 Ω în serie cu o bobină de 0.84nH, la frecvența de 7.4 GHz **(1p)**

$$\Gamma = \frac{Z - Z_0}{Z + Z_0}$$

$$Z = R + j \cdot \omega \cdot L = R + j \cdot 2\pi \cdot f \cdot L = 63\Omega + j \cdot 2\pi \cdot 7.4 \cdot 10^9 \cdot 0.84 \cdot 10^{-9}$$

$$Z = 63\Omega + j \cdot 39.20\Omega$$

Problema 2

$$\Gamma = \frac{Z - Z_0}{Z + Z_0} = \frac{63\Omega + j \cdot 39.20\Omega - 75\Omega}{63\Omega + j \cdot 39.20\Omega + 75\Omega} = -0.006 + j \cdot 0.286$$

- similar:

$$|\Gamma| = \sqrt{0.006^2 + 0.286^2} = 0.286$$

$$\arg(\Gamma) = \arctan\left(\frac{0.286}{-0.006}\right) + \pi = 1.5911\, rad = 91.17°$$

Problema 2 (seminar)

- Schițați o diagrama Smith (numai cercul exterior şi axele) şi reprezentați punctul corespunzător pentru o impedanță de referință de 80Ω şi:
  - o impedanță normalizată de 0.710 – j·1.155 **(1p)**
  - o rezistență de 39 Ω în paralel cu o capacitate de 0.32 pF, la frecvența de 10.0 GHz **(1p)**

Problema 2

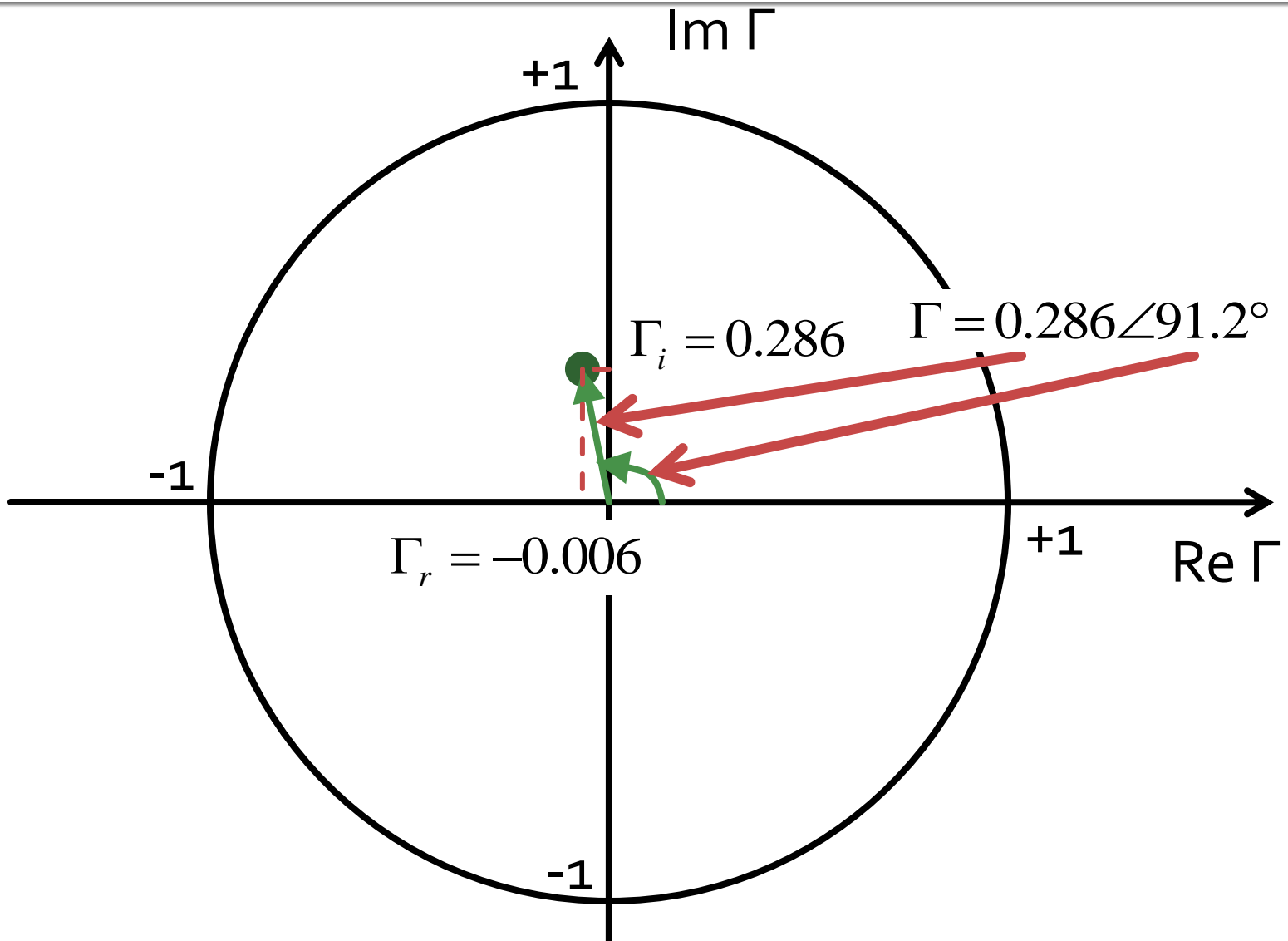

Problema 3

- Se aplică un semnal cu puterea de 1.75mW la intrarea unui cuplor fără pierderi caracterizat de un coeficient de cuplaj de 4.1dB şi o izolare de 23.3dB, care are la intrare VSWR = 2.465.
  - Calculați puterea de ieşire (**în dBm**) la portul de ieşire. **(1p)**
  - Proiectați un cuplor în inel ideal care să ofere acelaşi coeficient de cuplaj. **(1p)**

Cuplor directional

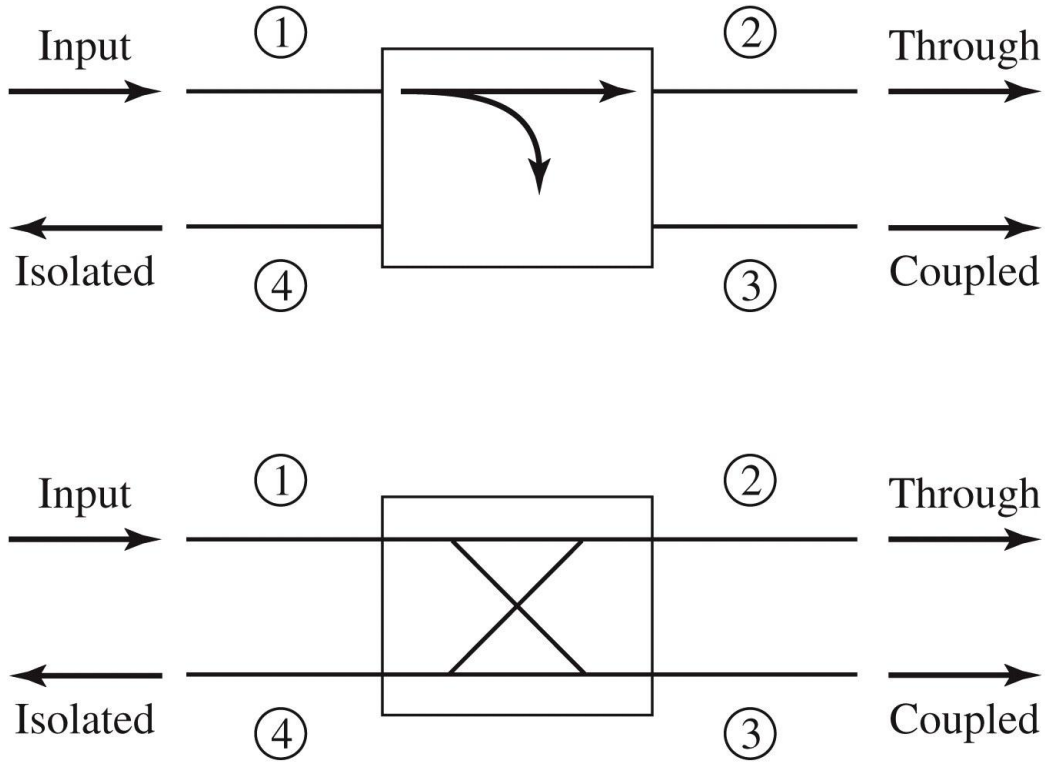

Figure 7.4
© John Wiley & Sons, Inc. All rights reserved.

$$\left|S_{12}\right|^2 = \alpha^2 = 1 - \beta^2$$

$$\left|S_{13}\right|^2 = \beta^2$$

Cuplaj

$$C = 10\log\frac{P_1}{P_3} = -20\cdot\log(\beta)\,[\mathrm{dB}]$$

Directivitate

$$D = 10\log\frac{P_3}{P_4} = 20\cdot\log\left(\frac{\beta}{\left|S_{14}\right|}\right)[\mathrm{dB}]$$

Izolare

$$I = 10\log\frac{P_1}{P_4} = -20\cdot\log\left|S_{14}\right|\,[\mathrm{dB}]$$

$$I = D + C\,,\ \ dB$$

Problema 3

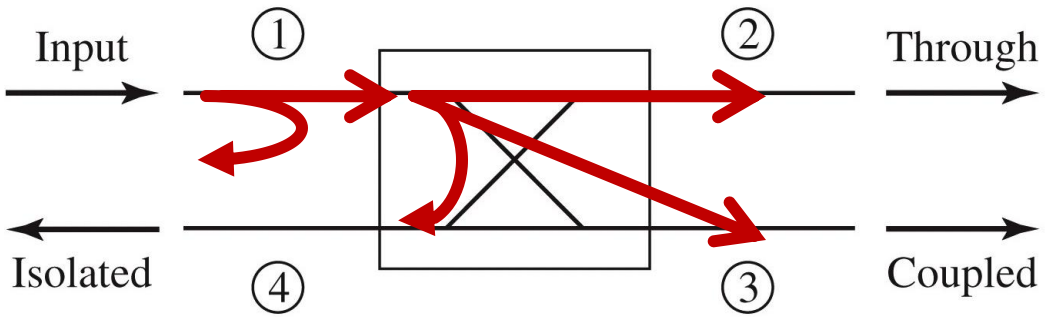

- Cuplor fără pierderi, puterea de intrare se regăseşte în totalitate la:
  - portul de ieşire,
  - portul de cuplaj,
  - portul izolat
  - sau <u>se reflectă</u> la intrare, **inainte** de a intra in cuplor

Problema 3

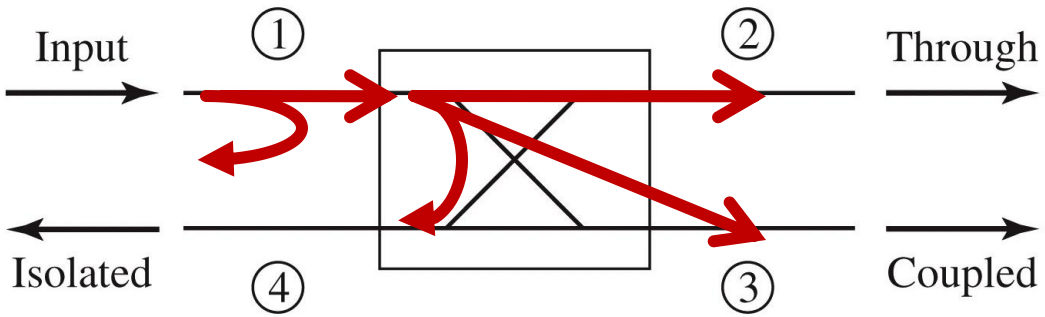

- Puterea reflectata la intrare, **inainte** de a intra in cuplor

$$VSWR = \frac{V_{\max}}{V_{\min}} = \frac{1+|\Gamma|}{1-|\Gamma|} \qquad |\Gamma_{in}| = \frac{VSWR-1}{VSWR+1} = 0.423$$

$$P_{refl} = P_{in} \cdot |\Gamma_{in}|^2 = 1.75mW \cdot 0.423^2 = 0.313mW$$

$$P_1 = P_{in} - P_{refl} = 1.75mW - 0.313mW = 1.437mW$$

Problema 3

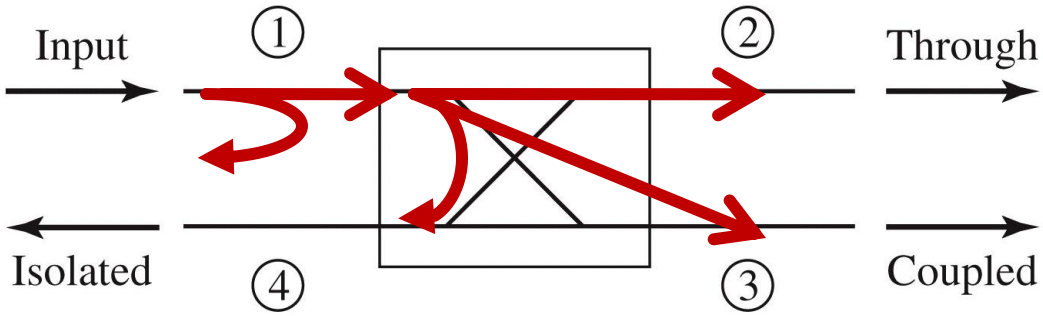

- Puterile transferate spre:
  - portul de cuplaj
  - portul izolat

$$I = 10\log\frac{P_1}{P_4} = -20\cdot\log\left|S_{14}\right|\,[\mathrm{dB}] \qquad C = 10\log\frac{P_1}{P_3} = -20\cdot\log(\beta)\,[\mathrm{dB}]$$

$$P_4 = \frac{P_1}{10^{I[\mathrm{dB}]/10}} = \frac{1.437mW}{213.8} = 0.0067mW \qquad P_3 = \frac{P_1}{10^{C[\mathrm{dB}]/10}} = \frac{1.437mW}{2.57} = 0.559mW$$

$$P_2 = P_1 - P_3 - P_4 = 1.437mW - 0.0067mW - 0.559mW = 0.871mW$$

$$P_2[dBm] = 10\cdot\log\frac{P_2[W]}{1mW} = 10\cdot\log 0.871dBm = -0.06dBm$$

Cuplorul în inel

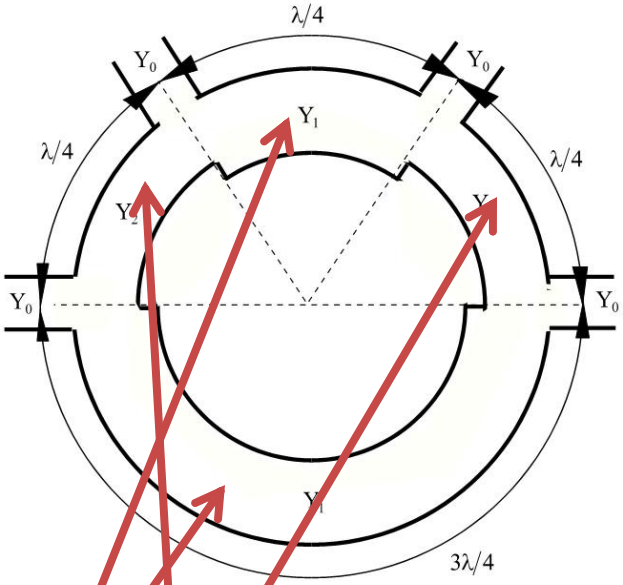

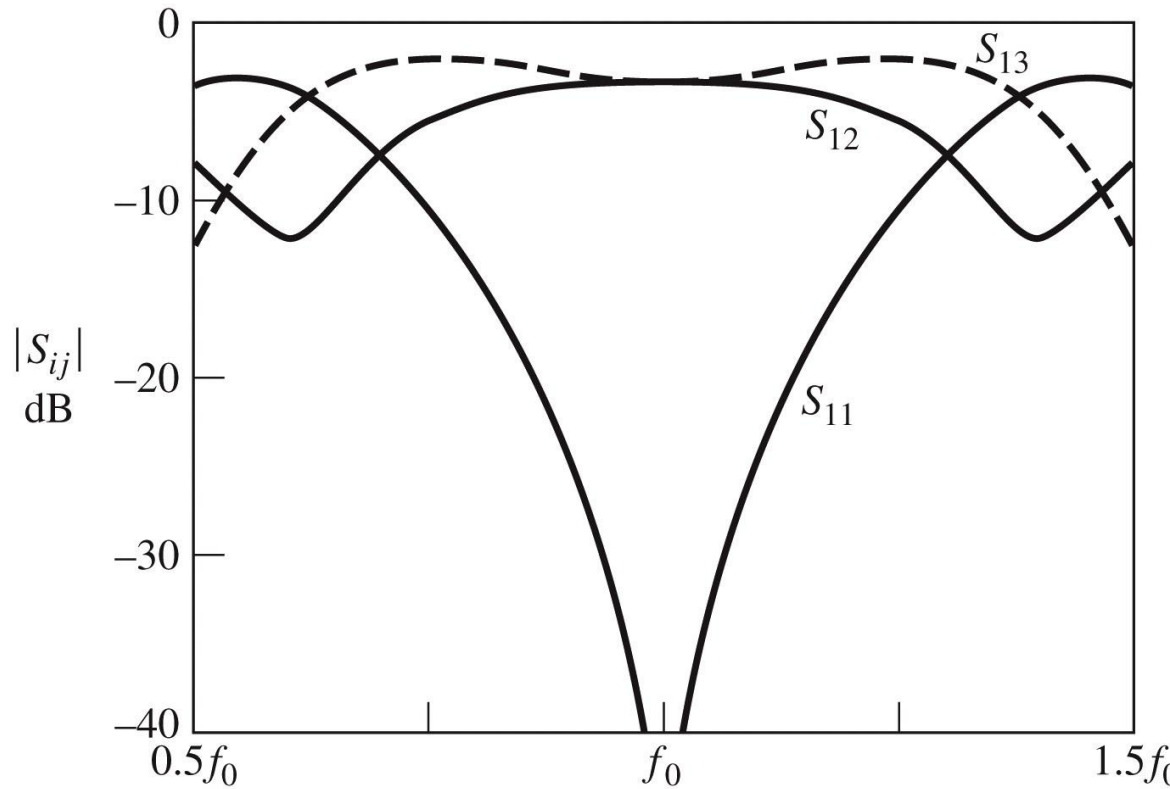

Figure 7.46

$$y_1^2 + y_2^2 = 1$$

$$C\,[\mathrm{dB}] = -20 \cdot \log(y_1)$$

© John Wiley & Sons, Inc. All rights reserved.

Problema 3

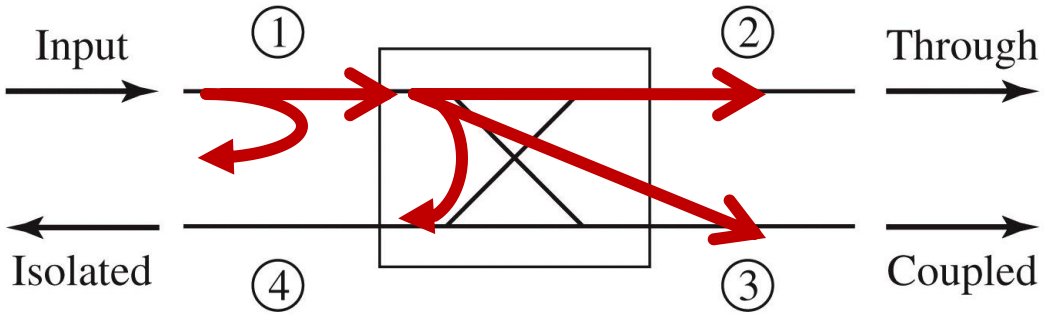

- Proiectarea cuplorului

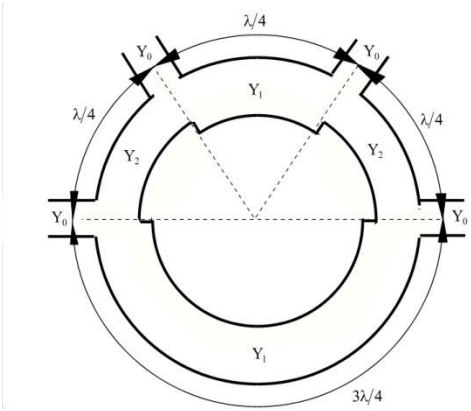

$$y_1 = 10^{-C[\mathrm{dB}]/20} = 0.624$$

$$y_2 = \sqrt{1 - y_1^2} = 0.781$$

$$Z_1 = \frac{Z_0}{y_1} = 80.128\Omega$$

$$Z_2 = \frac{Z_0}{y_2} = 63.986\Omega$$

$$y_1^2 + y_2^2 = 1$$

$$C\,[\mathrm{dB}] = -20 \cdot \log(y_1)$$

Problema 3 (seminar)

- Se aplică un semnal cu puterea de 3.00mW la intrarea unui cuplor fără pierderi caracterizat de un coeficient de cuplaj de 5.2dB şi o izolare de 18.5dB, care are la intrare VSWR = 2.380.
  - Calculați puterea de ieşire (**în dBm**) la portul de ieşire. **(1p)**
  - Proiectați un cuplor în inel ideal care să ofere acelaşi coeficient de cuplaj. **(1p)**

Problema 4

- Calculați factorul de zgomot al circuitului care conține înseriate, în ordinea indicată, următoarele amplificatoare: **(2p)**
  - Amplificator 1: Factor de zgomot 2.1dB, Câştig 8.0dB ,
  - Amplificator 2: Factor de zgomot 2.1dB, Câştig 11.1dB ,
  - Amplificator 3: Factor de zgomot 3.7dB, Câştig 13.8dB .
- Formula lui Friis (**in coordonate liniare!**)

$$F_{cas} = F_1 + \frac{F_2 - 1}{G_1} + \frac{F_3 - 1}{G_1 \cdot G_2} + \frac{F_4 - 1}{G_1 \cdot G_2 \cdot G_3} + \cdots$$

Problema 4

- Formula lui Friis (**in coordonate liniare!**)

$$F_{cas} = F_1 + \frac{F_2 - 1}{G_1} + \frac{F_3 - 1}{G_1 \cdot G_2}$$

$$F_1 = 10^{\frac{F_1[dB]}{10}} = 10^{0.21} = 1.622 \qquad G_1 = 10^{\frac{G_1[dB]}{10}} = 10^{0.8} = 6.310$$

$$F_2 = 10^{\frac{F_2[dB]}{10}} = 10^{0.21} = 1.622 \qquad G_2 = 10^{\frac{G_2[dB]}{10}} = 10^{1.11} = 12.882$$

$$F_3 = 10^{\frac{F_3[dB]}{10}} = 10^{0.37} = 2.344$$

- Atentie la unitati de masura (**toate sunt adimensionale!**)

$$F_{cas} = F_1 + \frac{F_2 - 1}{G_1} + \frac{F_3 - 1}{G_1 \cdot G_2} = 1.737$$

$$F_{cas}[dB] = 10 \cdot \log F_{cas} = 10 \cdot \log(1.737) = 2.398 dB$$

Problema 4 (seminar)

- Calculați factorul de zgomot al circuitului care conține înseriate, în ordinea indicată, următoarele amplificatoare: **(2p)**
  - Amplificator 1: Factor de zgomot 2.7dB, Câştig 7.3dB ,
  - Amplificator 2: Factor de zgomot 3.1dB, Câştig 11.7dB,
  - Amplificator 3: Factor de zgomot 4.5dB, Câştig 12.1dB.

Problema 5a

- 5a. Parametrii S ai unui tranzistor la frecvența de 0.9 GHz sunt dați în tabelul următor:

S_{11}		S_{12}		S_{21}		S_{22}	
Mag.	Ang.	Mag.	Ang.	Mag.	Ang.	Mag.	Ang.
0.717	-123.4°	0.049	43.9°	12.733	105.2°	0.303	-138.8°

  - Determinați cercurile de stabilitate la intrare şi ieşire. **(1.5p)**
  - Tranzistorul este necondiționat stabil la frecvența de 0.9 GHz? **(0.5p)**
  - Se obține un sistem stabil dacă la ieşire se conectează tranzistorul la 50Ω, iar la intrare sursa cu impedanța de 55Ω este conectată printr-o linie de 50Ω de lungime 0.20λ? **(1p)**
  - Cum se modifică stabilitatea sistemului dacă în urma unei defecțiuni sursa devine:
    - gol? **(0.5p)**
    - scurtcircuit? **(0.5p)**

Problema 5a

- 5a. Parametrii S ai unui tranzistor la frecvența de 0.9 GHz sunt dați în tabelul următor:

S_{11}		S_{12}		S_{21}		S_{22}	
Mag.	Ang.	Mag.	Ang.	Mag.	Ang.	Mag.	Ang.
0.717	-123.4°	0.049	43.9°	12.733	105.2°	0.303	-138.8°

  - Determinați cercurile de stabilitate la intrare şi ieşire. **(1.5p)**

$$C_S = \frac{\left(S_{11} - \Delta \cdot S_{22}^*\right)^*}{\left|S_{11}\right|^2 - \left|\Delta\right|^2} = -1.215 + 2.928 \cdot j$$

$$\left|C_S\right| = 3.170$$

$$R_S = \frac{\left|S_{12} \cdot S_{21}\right|}{\left|\left|S_{11}\right|^2 - \left|\Delta\right|^2\right|} = 2.525$$

Problema 5a

- 5a. Parametrii S ai unui tranzistor la frecvența de 0.9 GHz sunt dați în tabelul următor:

S_{11}		S_{12}		S_{21}		S_{22}	
Mag.	Ang.	Mag.	Ang.	Mag.	Ang.	Mag.	Ang.
0.717	-123.4°	0.049	43.9°	12.733	105.2°	0.303	-138.8°

  - Determinați cercurile de stabilitate la intrare şi ieşire. **(1.5p)**

$$C_L = \frac{\left(S_{22} - \Delta \cdot S_{11}^*\right)^*}{\left|S_{22}\right|^2 - \left|\Delta\right|^2} = 0.521 - 3.105 \cdot j$$

$$\left|C_L\right| = 3.149$$

$$R_L = \frac{\left|S_{12} \cdot S_{21}\right|}{\left|\left|S_{22}\right|^2 - \left|\Delta\right|^2\right|} = 3.562$$

Problema 5a

- 5a. Parametrii S ai unui tranzistor la frecvența de 0.9 GHz sunt dați în tabelul următor:

S_{11}		S_{12}		S_{21}		S_{22}	
Mag.	Ang.	Mag.	Ang.	Mag.	Ang.	Mag.	Ang.
0.717	-123.4°	0.049	43.9°	12.733	105.2°	0.303	-138.8°

  - Tranzistorul este necondiționat stabil la frecvența de 0.9 GHz? **(0.5p)**
- Doua metode
  - utilizare cercuri de stabilitate
  - utilizarea conditiilor analitice de stabilitate

Problema 5a

- 5a. Parametrii S ai unui tranzistor la frecvența de 0.9 GHz sunt dați în tabelul următor:

S_{11}		S_{12}		S_{21}		S_{22}	
Mag.	Ang.	Mag.	Ang.	Mag.	Ang.	Mag.	Ang.
0.717	-123.4°	0.049	43.9°	12.733	105.2°	0.303	-138.8°

  - Tranzistorul este necondiționat stabil la frecvența de 0.9 GHz? **(0.5p)**
- Doua metode
  - **utilizare cercuri de stabilitate**
  - utilizarea conditiilor analitice de stabilitate

$$\begin{cases} \left| |C_S| - R_S \right| = 0.645 > 1 \quad FALS \\ |S_{22}| = 0.303 < 1 \end{cases}$$

$$\begin{cases} \left| |C_L| - R_L \right| = 0.413 > 1 \quad FALS \\ |S_{11}| = 0.717 < 1 \end{cases}$$

Problema 5a

- 5a. Parametrii S ai unui tranzistor la frecvența de 0.9 GHz sunt dați în tabelul următor:

S_{11}		S_{12}		S_{21}		S_{22}	
Mag.	Ang.	Mag.	Ang.	Mag.	Ang.	Mag.	Ang.
0.717	-123.4°	0.049	43.9°	12.733	105.2°	0.303	-138.8°

  - Tranzistorul este necondiționat stabil la frecvența de 0.9 GHz? **(0.5p)**
- Doua metode
  - utilizare cercuri de stabilitate
  - **utilizarea conditiilor analitice de stabilitate**

$$|S_{11}| = 0.717 < 1 \qquad |S_{22}| = 0.303 < 1$$

$$\Delta = S_{11} \cdot S_{22} - S_{12} \cdot S_{21} \qquad |\Delta| = 0.517 < 1$$

$$K = \frac{1 - |S_{11}|^2 - |S_{22}|^2 + |\Delta|^2}{2 \cdot |S_{12} \cdot S_{21}|} = 0.530 > 1 \quad FALS$$

Problema 5a

- 5a. Parametrii S ai unui tranzistor la frecvența de 0.9 GHz sunt dați în tabelul următor:

S_{11}		S_{12}		S_{21}		S_{22}	
Mag.	Ang.	Mag.	Ang.	Mag.	Ang.	Mag.	Ang.
0.717	-123.4°	0.049	43.9°	12.733	105.2°	0.303	-138.8°

  - Se obține un sistem stabil dacă la ieşire se conectează tranzistorul la 50Ω, iar la intrare sursa cu impedanța de 55Ω este conectată printr-o linie de 50Ω de lungime 0.20λ? **(1p)**
- Conectare la iesire la 50Ω, coeficient de reflexie la iesire egal cu S22,

$$|S_{22}| = 0.303 < 1$$

- La iesire avem indeplinita relatia de stabilitate

Problema 5a

- 5a. Parametrii S ai unui tranzistor la frecvența de 0.9 GHz sunt dați în tabelul următor:

S_{11}		S_{12}		S_{21}		S_{22}	
Mag.	Ang.	Mag.	Ang.	Mag.	Ang.	Mag.	Ang.
0.717	-123.4°	0.049	43.9°	12.733	105.2°	0.303	-138.8°

  - Se obține un sistem stabil dacă la ieşire se conectează tranzistorul la 50Ω, iar la intrare sursa cu impedanța de 55Ω este conectată printr-o linie de 50Ω de lungime 0.20λ? **(1p)**
- Conectare la intrare, la nivelul tranzitiei sursa/linie apare dezadaptareapare un coeficient de reflexie,

$$\Gamma_0 = \frac{Z - Z_0}{Z + Z_0} = \frac{55\Omega - 50\Omega}{55\Omega + 50\Omega} = 0.048$$

- Prin linia de lungime 0.20λ, la nivelul intrarii in tranzistor acest coeficient de reflexie devine:

$$\Gamma_s = \Gamma_0 \cdot e^{-2j\cdot\beta\cdot l} = \Gamma_0 \cdot e^{-2j\cdot\frac{2\pi}{\lambda}\cdot l}$$

Problema 5a

- 5a. Parametrii S ai unui tranzistor la frecvența de 0.9 GHz sunt dați în tabelul următor:

S_{11}		S_{12}		S_{21}		S_{22}	
Mag.	Ang.	Mag.	Ang.	Mag.	Ang.	Mag.	Ang.
0.717	-123.4°	0.049	43.9°	12.733	105.2°	0.303	-138.8°

  - Se obține un sistem stabil dacă la ieşire se conectează tranzistorul la 50Ω, iar la intrare sursa cu impedanța de 55Ω este conectată printr-o linie de 50Ω de lungime 0.20λ? **(1p)**

- Prin linia de lungime 0.20λ, la nivelul intrarii in tranzistor acest coeficient de reflexie devine:

$$\Gamma_s = \Gamma_0 \cdot e^{-2j\cdot\beta\cdot l} = \Gamma_0 \cdot e^{-2j\cdot\frac{2\pi}{\lambda}\cdot l}$$

$$\Gamma_s = \Gamma_0 \cdot e^{-2j\cdot\frac{2\pi}{\lambda}\cdot l} = 0.048\cdot\left[\cos(-4\pi\cdot 0.20) + j\cdot\sin(-4\pi\cdot 0.20)\right]$$

$$\Gamma_s = -0.039 - j\cdot 0.028$$

Problema 5a

- 5a. Parametrii S ai unui tranzistor la frecvența de 0.9 GHz sunt dați în tabelul următor:

S_{11}		S_{12}		S_{21}		S_{22}	
Mag.	Ang.	Mag.	Ang.	Mag.	Ang.	Mag.	Ang.
0.717	-123.4°	0.049	43.9°	12.733	105.2°	0.303	-138.8°

  - Se obține un sistem stabil dacă la ieşire se conectează tranzistorul la 50Ω, iar la intrare sursa cu impedanța de 55Ω este conectată printr-o linie de 50Ω de lungime 0.20λ? **(1p)**

- Distanta dintre acest punct (Γ_s) si centrul cecului de stabilitate

$$\left|\Gamma_S - C_S\right| = 3.182 > R_S = 2.525$$

  - deci punctul Γ_s este in **exteriorul** cercului de stabilitate
  - Centrul diagramei Smith este un punct de stabilitate si se gaseste in **exteriorul** cercului de stabilitate

$$\left|C_S\right| = 3.170 > R_S = 2.525$$

- Rezulta ca punctul Γ_s este **punct de stabilitate**

Problema 5a

- 5a. Parametrii S ai unui tranzistor la frecvența de 0.9 GHz sunt dați în tabelul următor:

S_{11}		S_{12}		S_{21}		S_{22}	
Mag.	Ang.	Mag.	Ang.	Mag.	Ang.	Mag.	Ang.
0.717	-123.4°	0.049	43.9°	12.733	105.2°	0.303	-138.8°

  - Cum se modifică stabilitatea sistemului dacă în urma unei defecțiuni sursa devine:
    - gol? **(0.5p)**
    - scurtcircuit? **(0.5p)**

- Cu sursa in gol sau scurtcircuit, tranzistorul este conectat cu o sectiune de linie de 50Ω la gol sau scurtcircuit, ca urmare impedanta vazuta de tranzistor la intrare este
    - gol $$Z_S = -j \cdot Z_0 \cdot \cot \beta \cdot l = -j \cdot 50\Omega \cdot \cot(2\pi \cdot 0.20)$$
    - scurtcircuit $$Z_S = j \cdot Z_0 \cdot \tan \beta \cdot l = j \cdot 50\Omega \cdot \tan(2\pi \cdot 0.20)$$

Problema 5a

- 5a. Parametrii S ai unui tranzistor la frecvența de 0.9 GHz sunt dați în tabelul următor:

S_{11}		S_{12}		S_{21}		S_{22}	
Mag.	Ang.	Mag.	Ang.	Mag.	Ang.	Mag.	Ang.
0.717	-123.4°	0.049	43.9°	12.733	105.2°	0.303	-138.8°

  - Cum se modifică stabilitatea sistemului dacă în urma unei defecțiuni sursa devine:
    - gol? **(0.5p)**
    - scurtcircuit? **(0.5p)**
- Similar cu situatia anterioara calculam coeficientul de reflexie si pozitionarea acestuia fata de cercul de stabilitate

$$\Gamma_S = \frac{Z_S - Z_0}{Z_S + Z_0}$$

  - gol $\Gamma_S = 0.809 + j \cdot 0.588$ $\quad |\Gamma_S - C_S| = 3.094 > R_S = 2.525$
  - scurtcircuit $\Gamma_S = -0.809 - j \cdot 0.588$ $\quad |\Gamma_S - C_S| = 3.539 > R_S = 2.525$

Problema 5a (seminar)

- Parametrii S ai unui tranzistor la frecvența de 0.8 GHz sunt dați în tabelul următor:

S_{11}		S_{12}		S_{21}		S_{22}	
Mag.	Ang.	Mag.	Ang.	Mag.	Ang.	Mag.	Ang.
0.732	-115.8°	0.046	45.4°	13.834	109.6°	0.302	-132.4°

  - Determinați cercurile de stabilitate la intrare şi ieşire. **(1.5p)**
  - Tranzistorul este necondiționat stabil la frecvența de 0.8 GHz? **(0.5p)**
  - Se obține un sistem stabil dacă la ieşire se conectează tranzistorul la 50Ω, iar la intrare sursa cu impedanța de 64Ω este conectată printr-o linie de 50Ω de lungime 0.10λ? **(1p)**
  - Cum se modifică stabilitatea sistemului dacă în urma unei defecțiuni sursa devine:
    - gol? **(0.5p)**
    - scurtcircuit? **(0.5p)**

Contact

- Laboratorul de microunde si optoelectronica
- http://rf-opto.etti.tuiasi.ro
- rdamian@etti.tuiasi.ro